Mathématiques

Ecrire le code de l'endroit ou se trouve chaque chose

	A	B	C
1	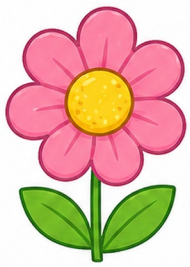	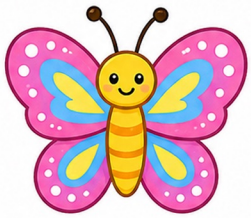	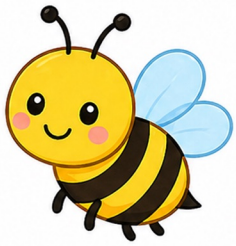
2	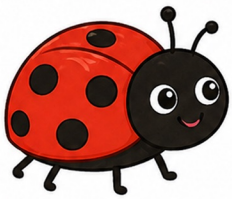	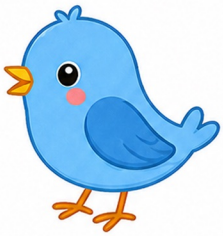	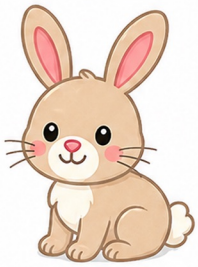
3	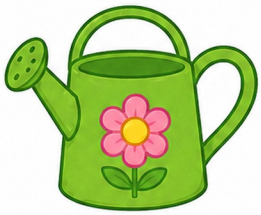	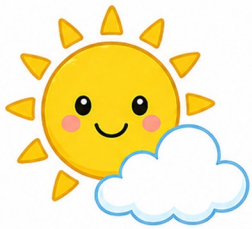	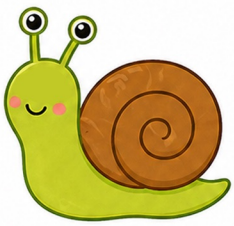

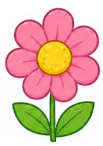	A1
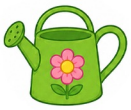	
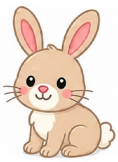	

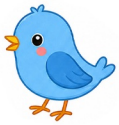	
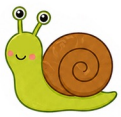	
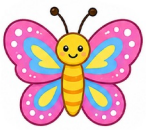	

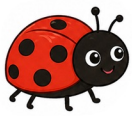	
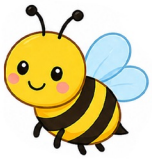	
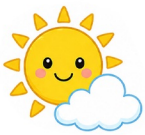	