Mathématiques

Compter puis entourer

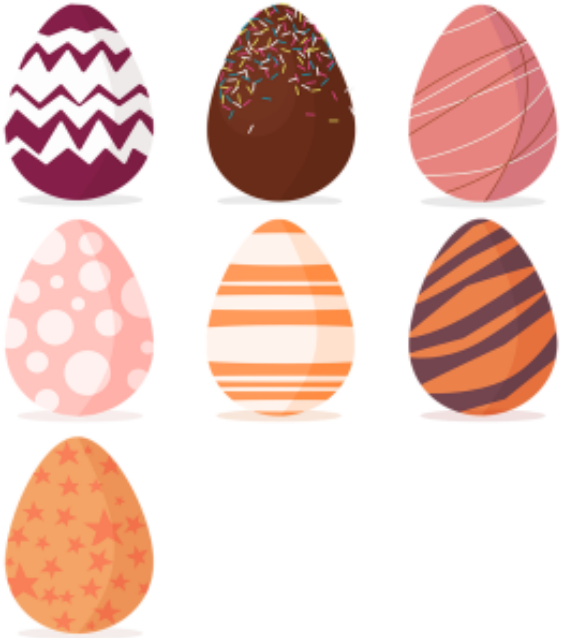

6 7 8

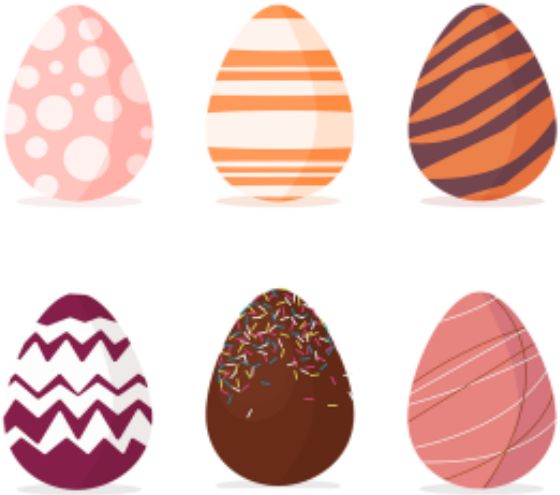

6 7 8

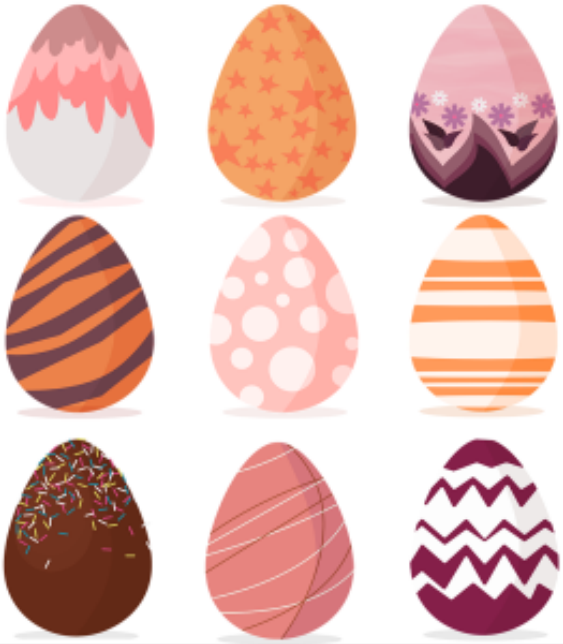

7 8 9

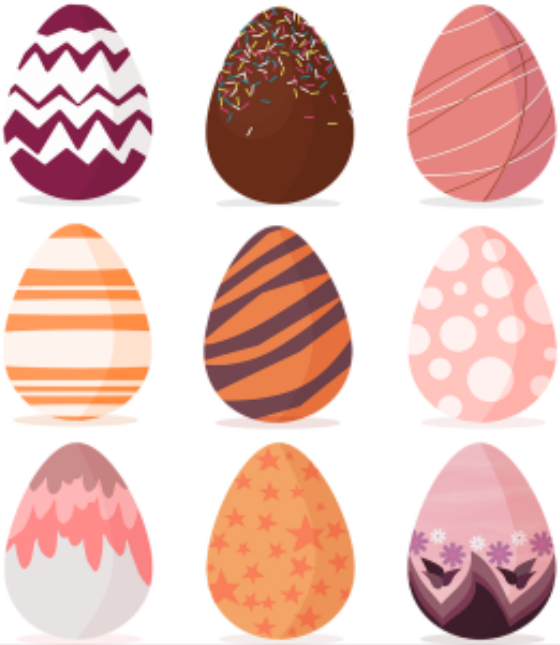

7 8 9