Mathématiques

Compter puis entourer la bonne réponse

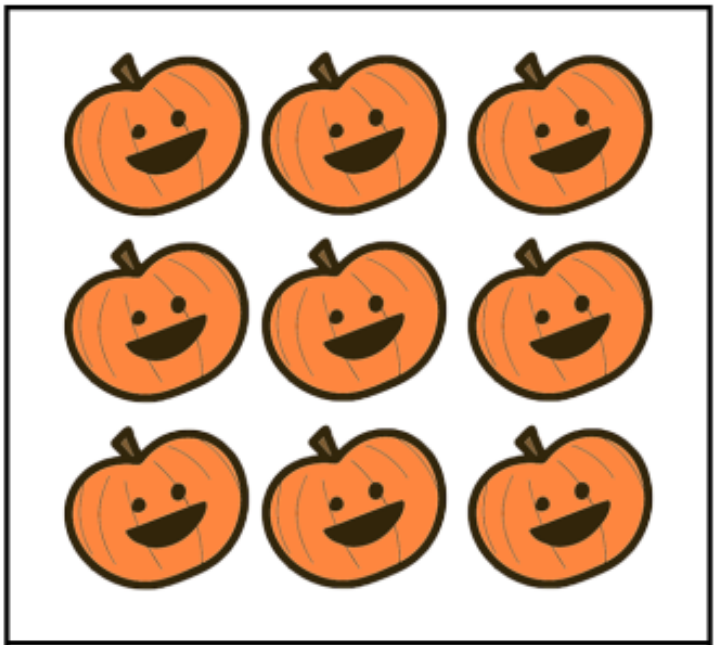

7 8 9

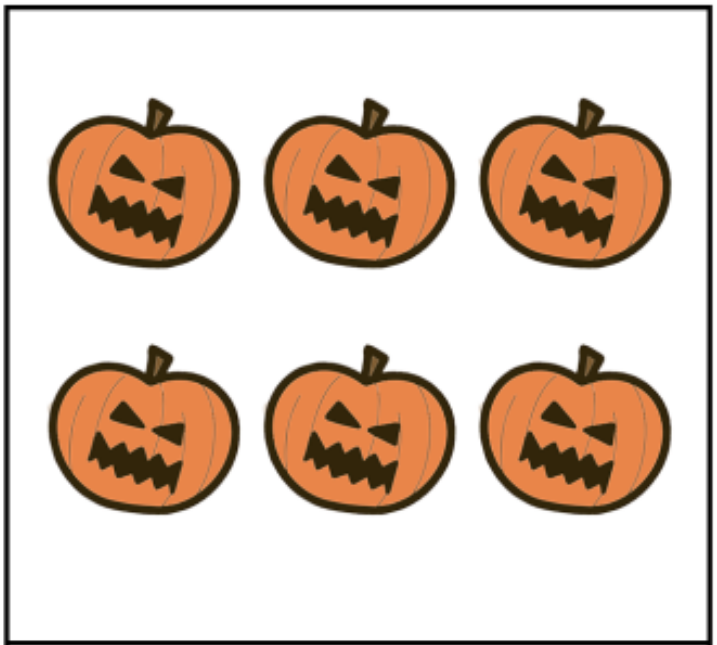

6 7 8

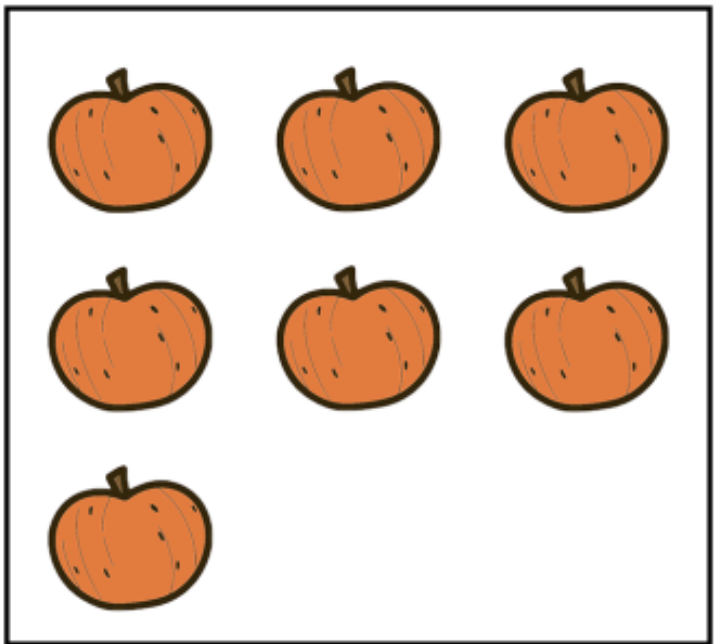

7 8 9

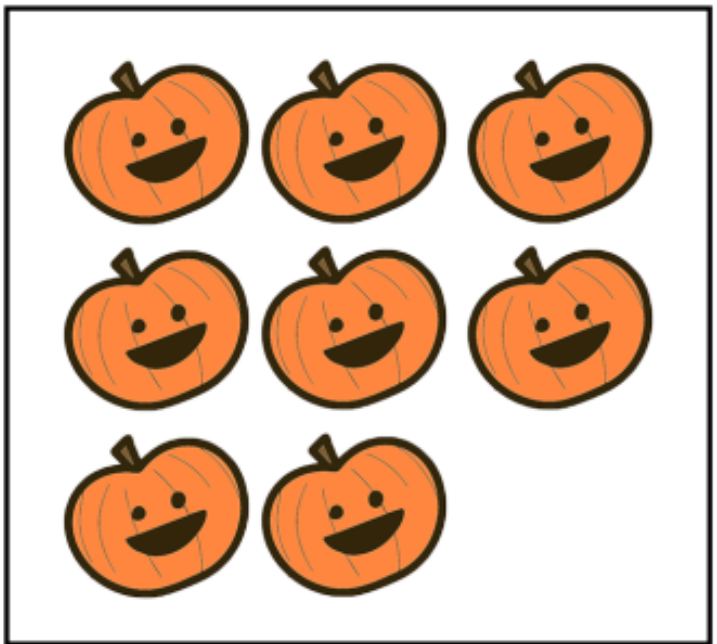

6 7 8