# Mathématiques

## Compter et entourer la bonne réponse

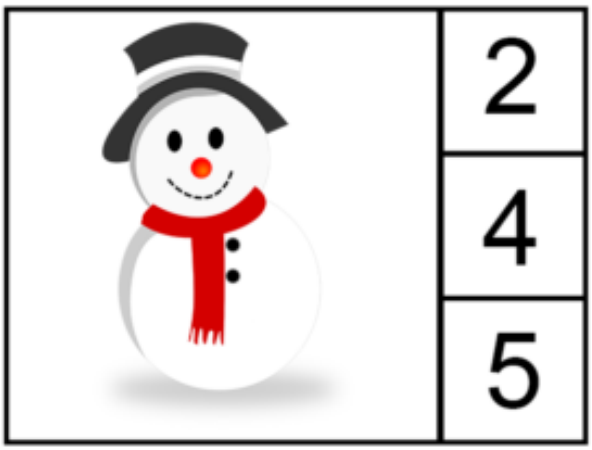

| |
|---|
| 2 |
| 4 |
| 5 |

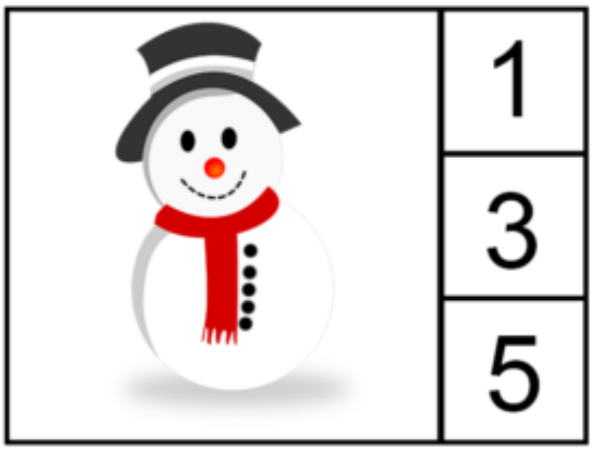

| |
|---|
| 1 |
| 3 |
| 5 |

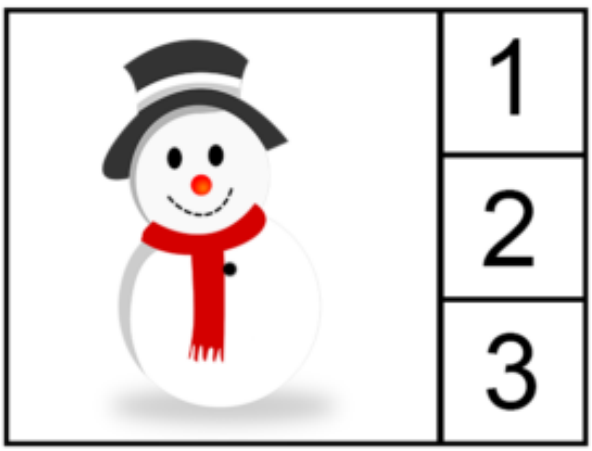

| |
|---|
| 1 |
| 2 |
| 3 |

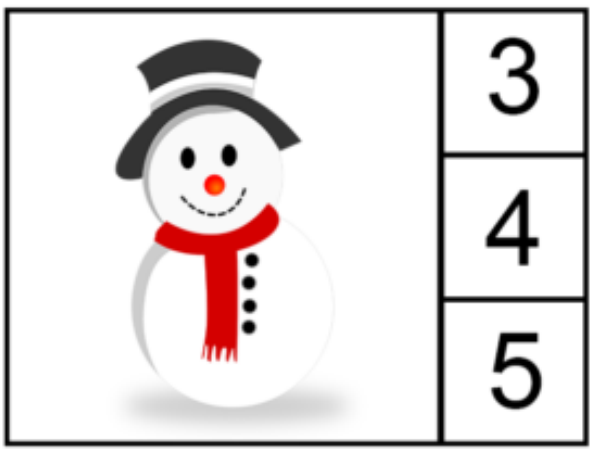

| |
|---|
| 3 |
| 4 |
| 5 |

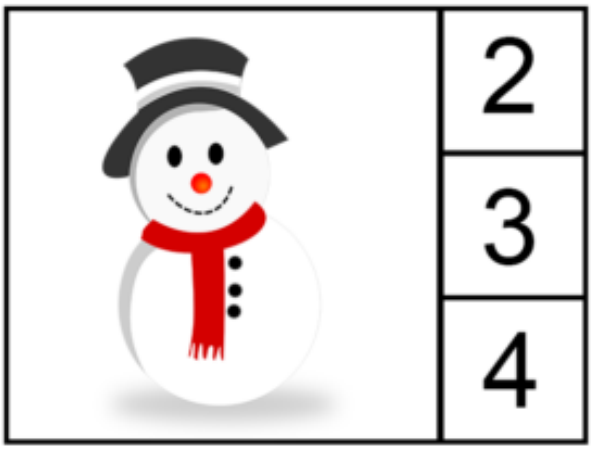

| |
|---|
| 2 |
| 3 |
| 4 |

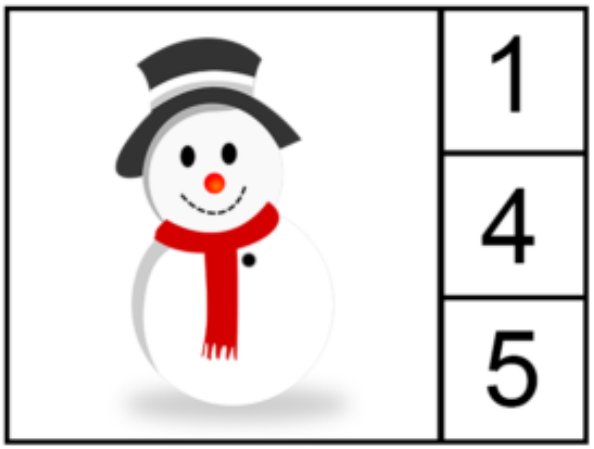

| |
|---|
| 1 |
| 4 |
| 5 |