Mathématiques

Compter puis entourer le chiffre

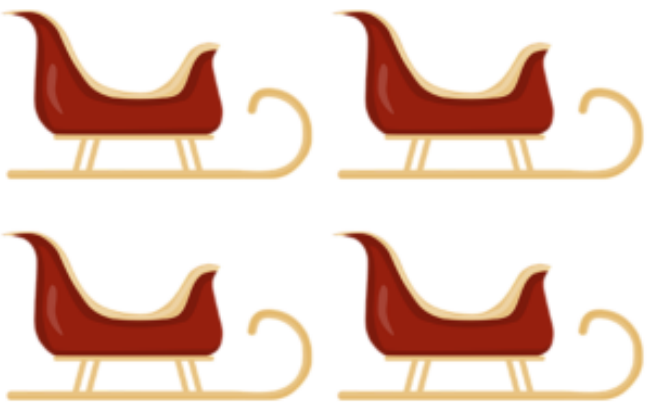

1 4 6 9

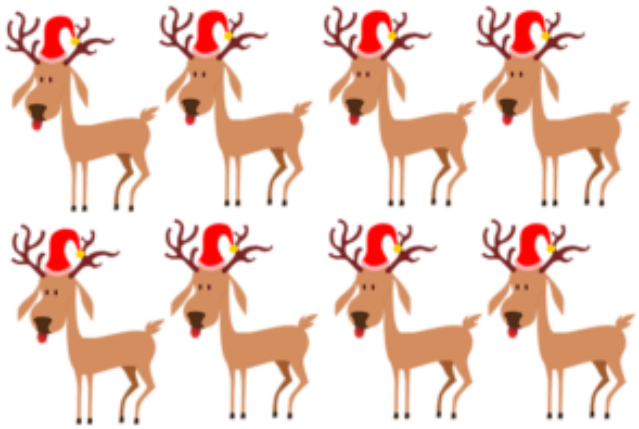

2 3 7 8

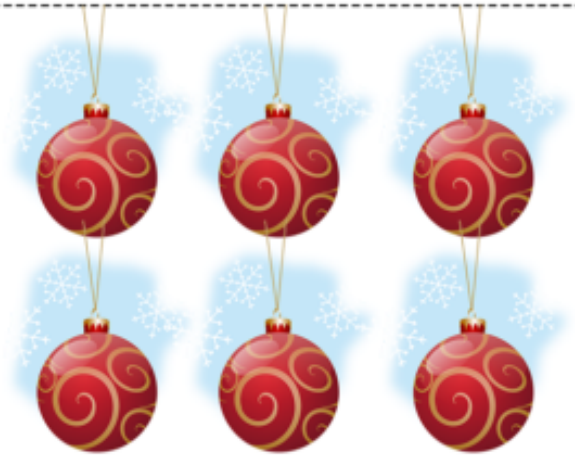

3 5 6 7

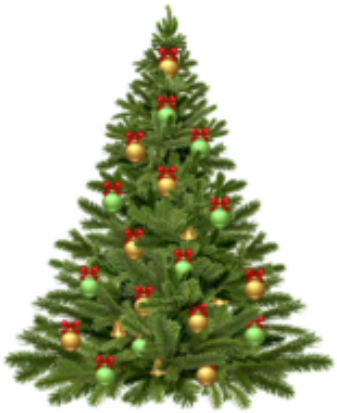

1 4 8 9

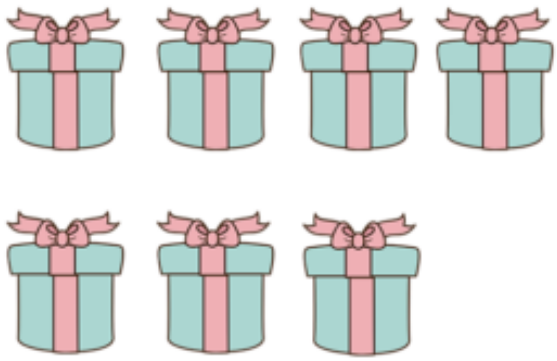

2 3 7 8

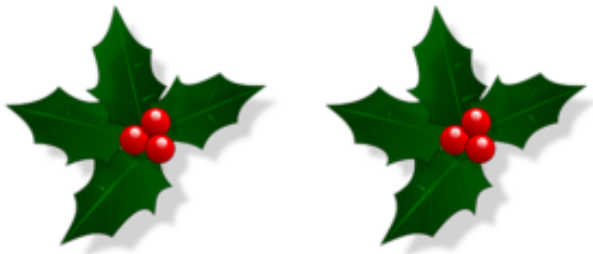

2 5 6 7

www.mamaternelle.com